kisokos · 1

képességfejlesztő munkafüzet

10-es számkör

matematika • matematika •

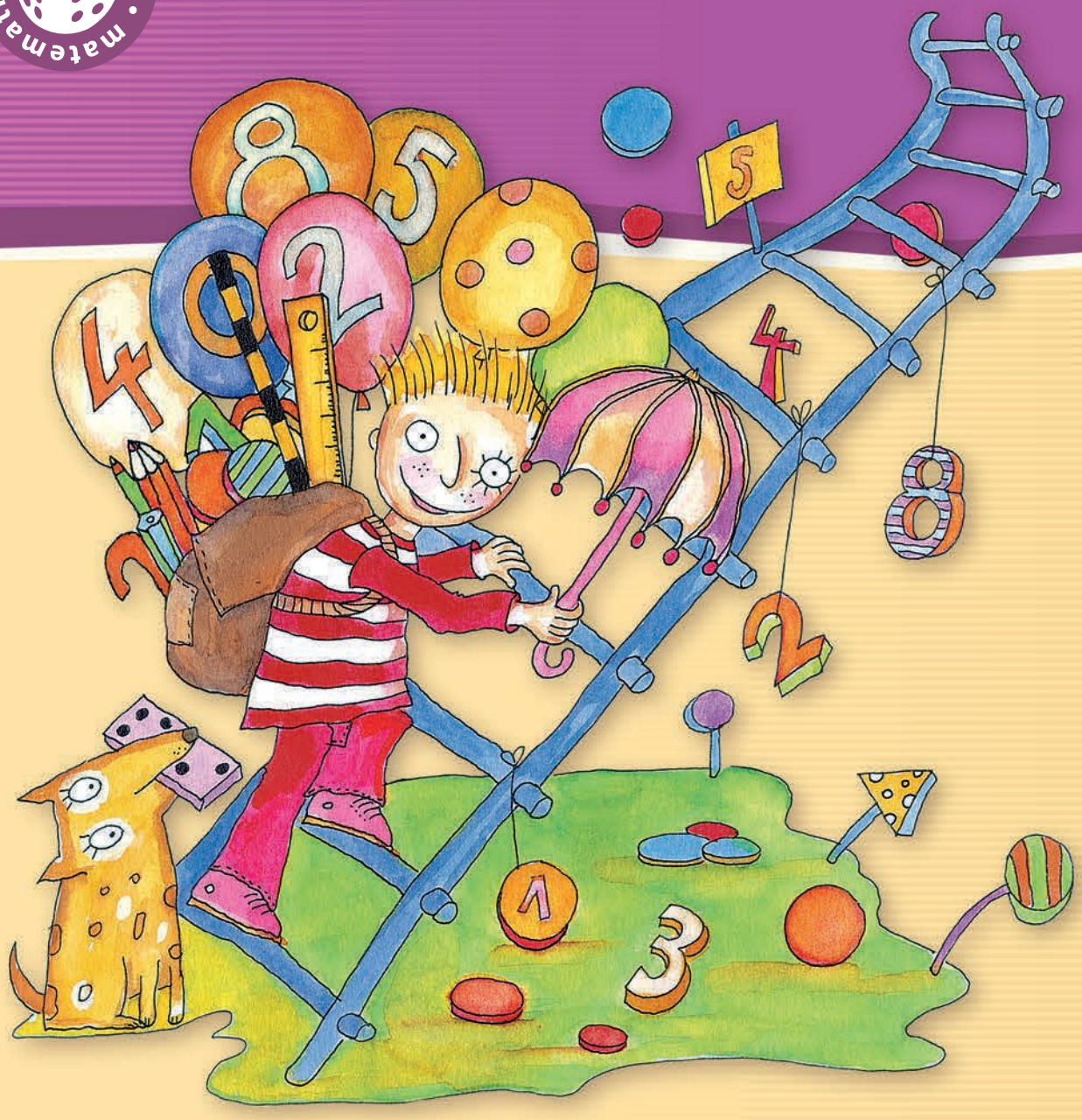

MOZAIK

Kisokos·1

Képességfejlesztő munkafüzet

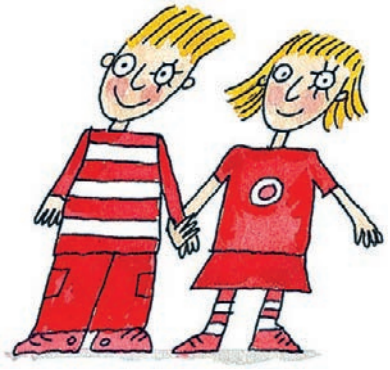

matematika

10-es számkör

Az új kerettanterv szerinti második kiadás

Mozaik Kiadó – Szeged, 2019

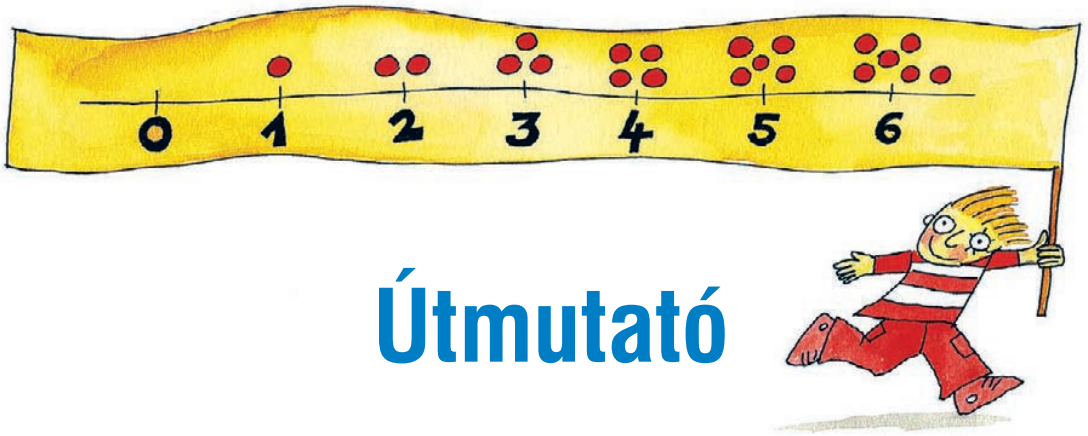

Útmutató

A kisgyermek életében az iskolakezdéssel új korszak kezdődik. A szülők és az iskola — a legtöbb esetben — biztosítják számukra a biztonságos és örömteli tanulás feltételeit. A kezdés azonban nem mindenki számára zökkenőmentes.

Ez a munkafüzet az átlagnál lassabban haladó tanulóknak kínál segítséget, akiknek a figyelme még nem tartós, nem nagyon tudnak összpontosítani az órán látottakra, hallottakra, bizonytalanok, feledékenyek, ezért nehezen alakul ki a számfogalmuk.

A vidám ábrákkal illusztrált színes feladatok kiválóan motiválnak, a tanulási nehézségekkel küzdő gyermekeket aktivitásra sarkallják, sikerélményt nyújtanak nekik, segítik a felzárkózásukat.

A játékos képességfejlesztéssel és gyakoroltatással a legtöbb gyermek esetében teljesíthetővé válik a velük szemben támasztott követelményszint, biztosítható lesz a továbbhaladásuk.

A munkafüzet hátsó borítójának belső felén található kóddal a www.mozaweb.hu oldalon aktiválható a munkafüzet internetes változata. Ebben további interaktív számítógépes játékok és feladatok találhatók, amelyek még érdekesebbé és változatosabbá teszik az otthoni gyakorlást és a tananyag elsajátítását.

1.

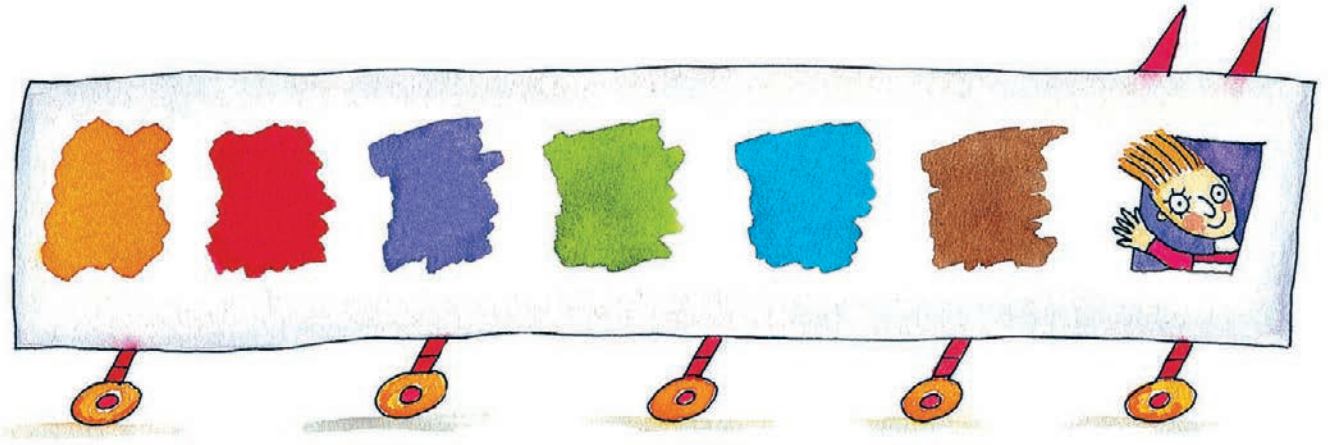

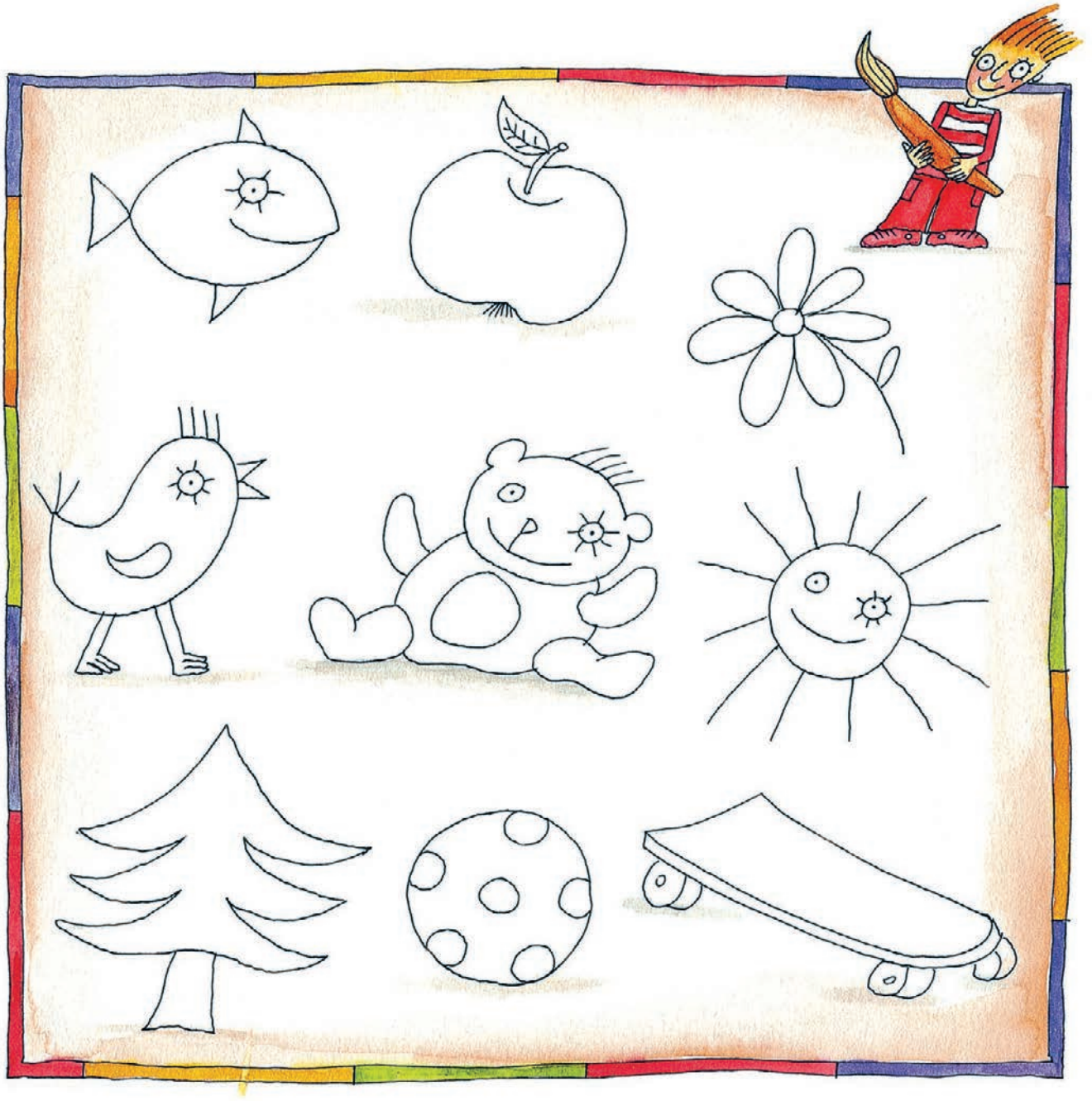

Színezz!

1. Folytasd, rajzolj, színezz!

kicsi	nagy
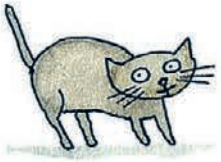	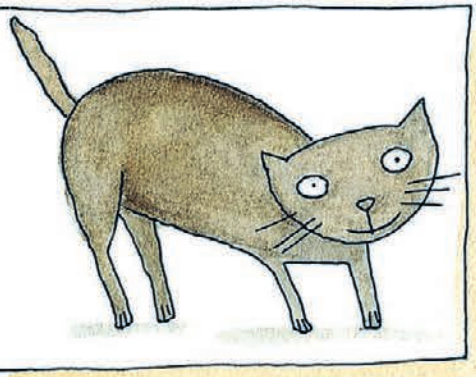
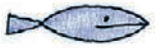	
	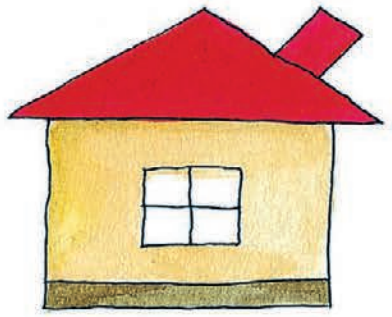
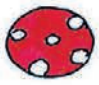	

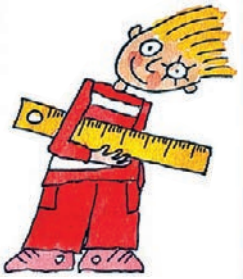

1.

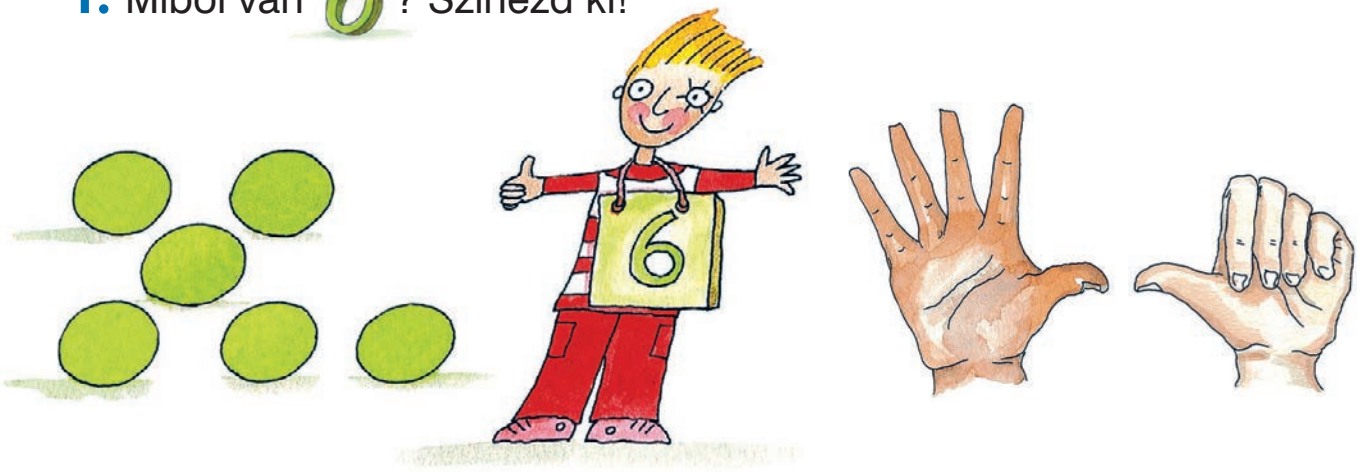

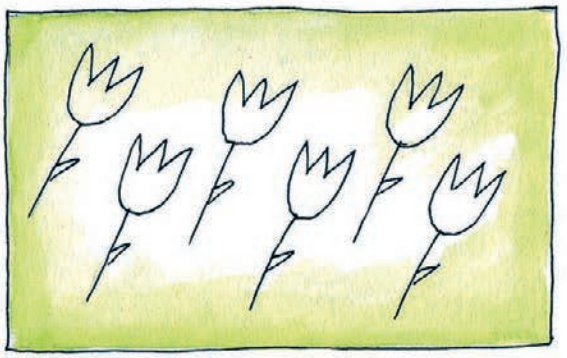

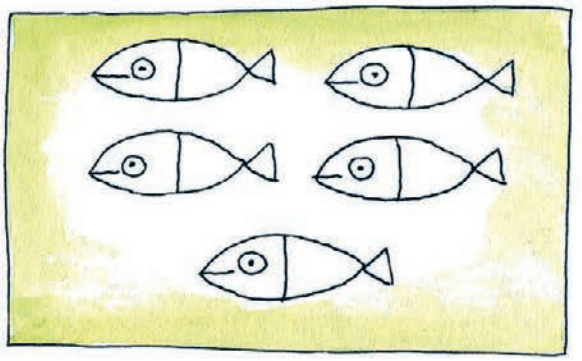

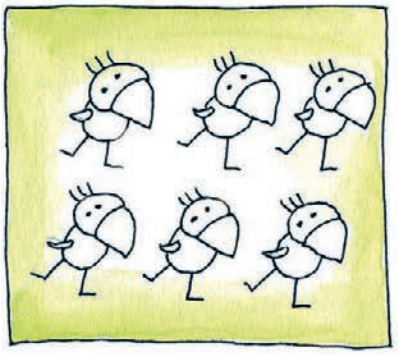

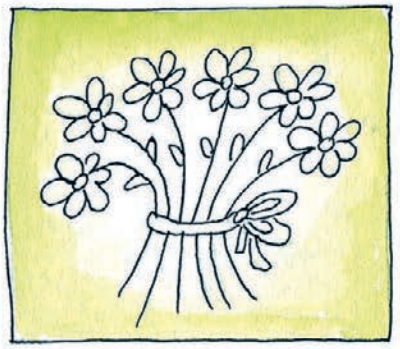

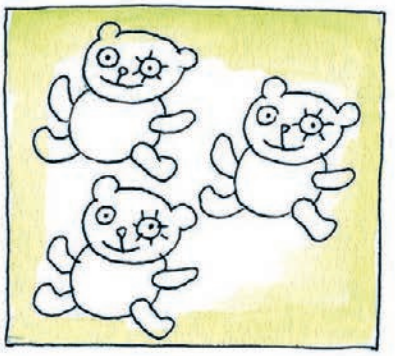

Miből van 6? Színezd ki!

2.

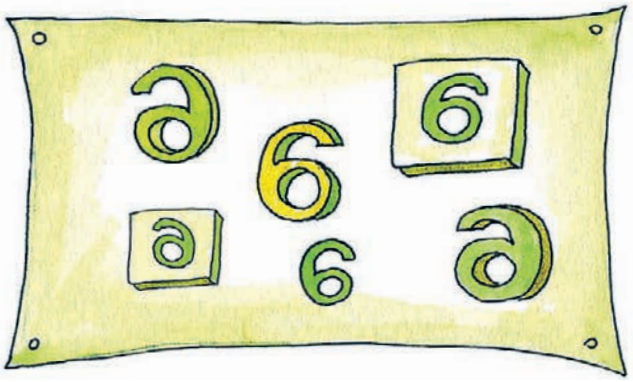

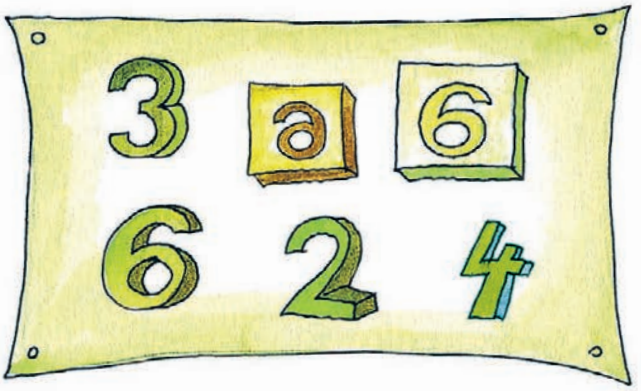

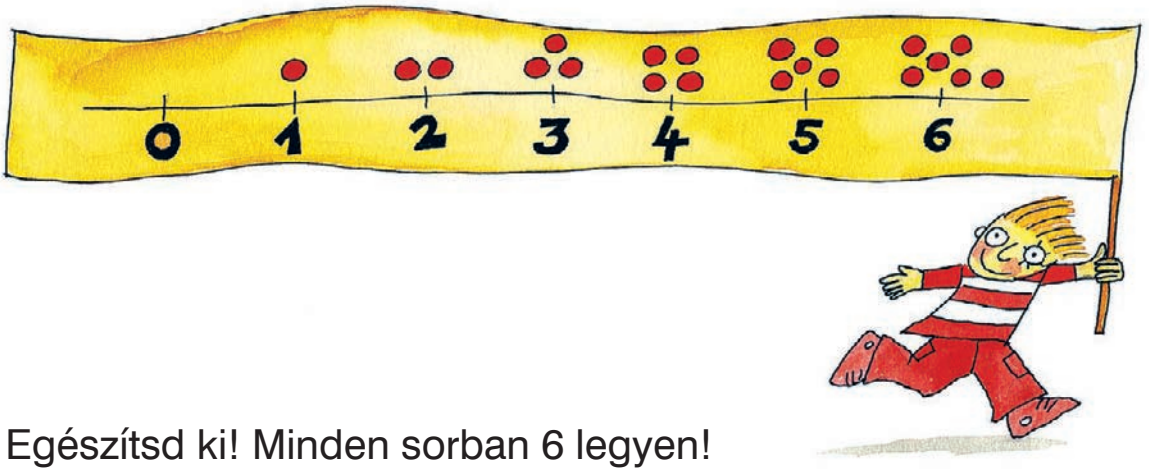

Karikázd be a 6-os számjegyet!

1.

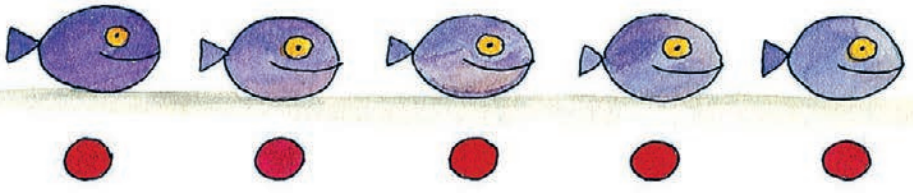

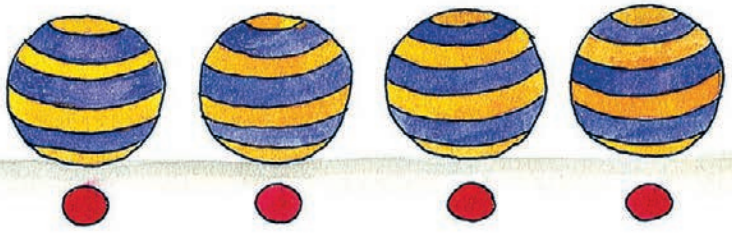

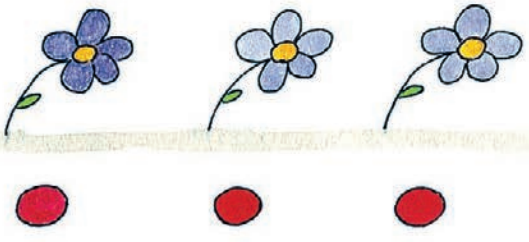

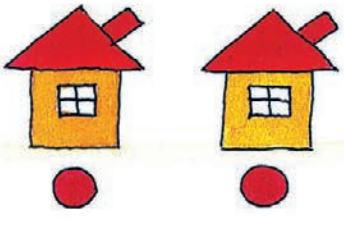

Egészítsd ki! Minden sorban 6 legyen!

2. Folytasd a sort!

1 2 3 4 5 6 1 2 3

1.

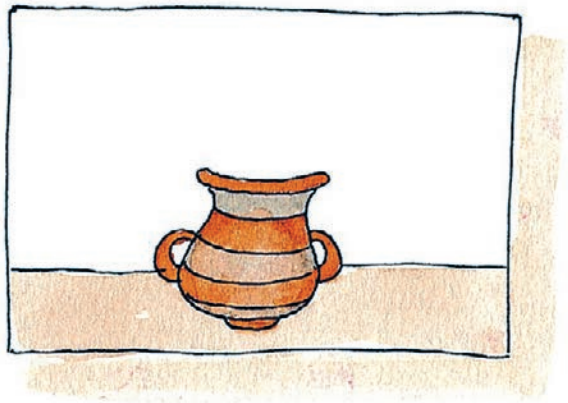

Rajzolj, írd le a műveletet, és számolj!

A vázában 8 szál virág van.
Három elhervadt.

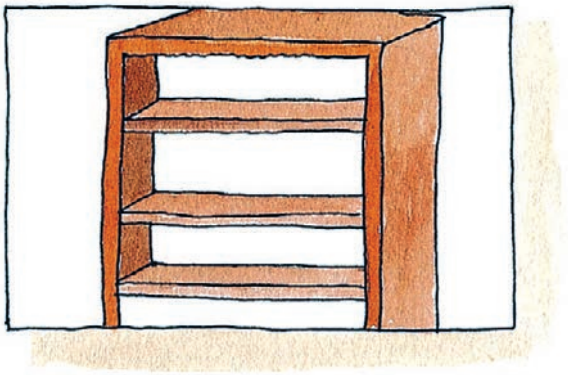

10 alma volt a polcon. 2 elgurult.

2.

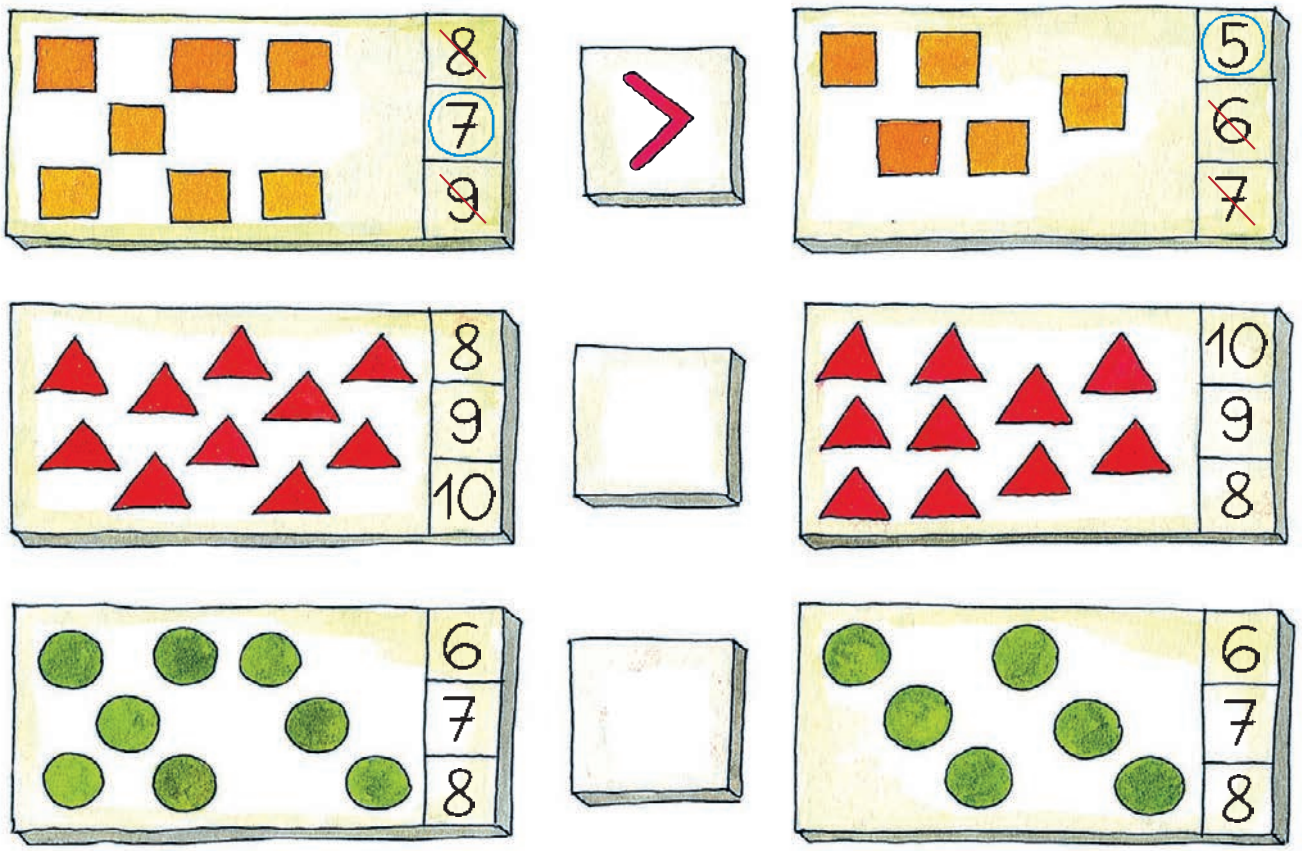

Melyik igaz? Húzd át a rossz megoldást! Karikázd be a jót!

1.

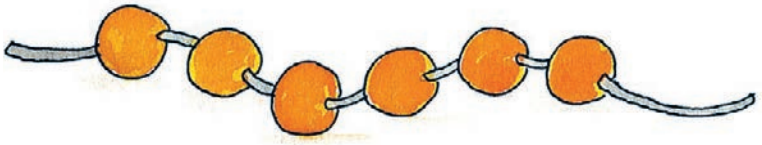

Mindenből 10 volt. Mondd el, mi történt! Írd le!

10 – ☐ = ☐

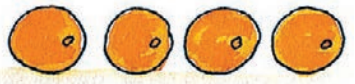

10 – ☐ = ☐

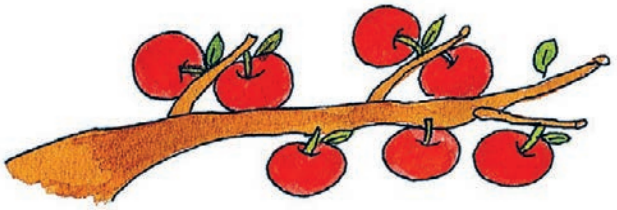

☐ – ☐ = ☐

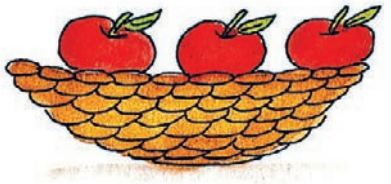

☐ – ☐ = ☐

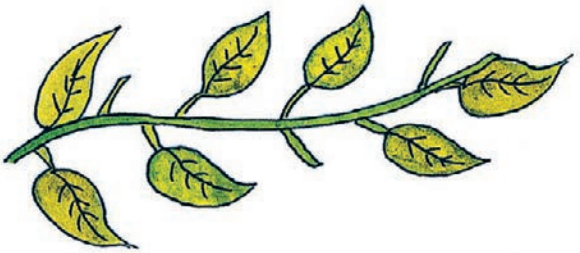

☐ – ☐ = ☐

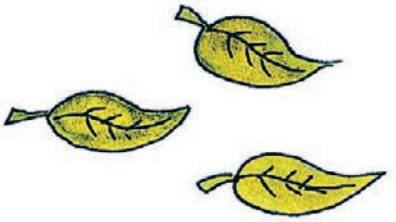

☐ – ☐ = ☐

2.

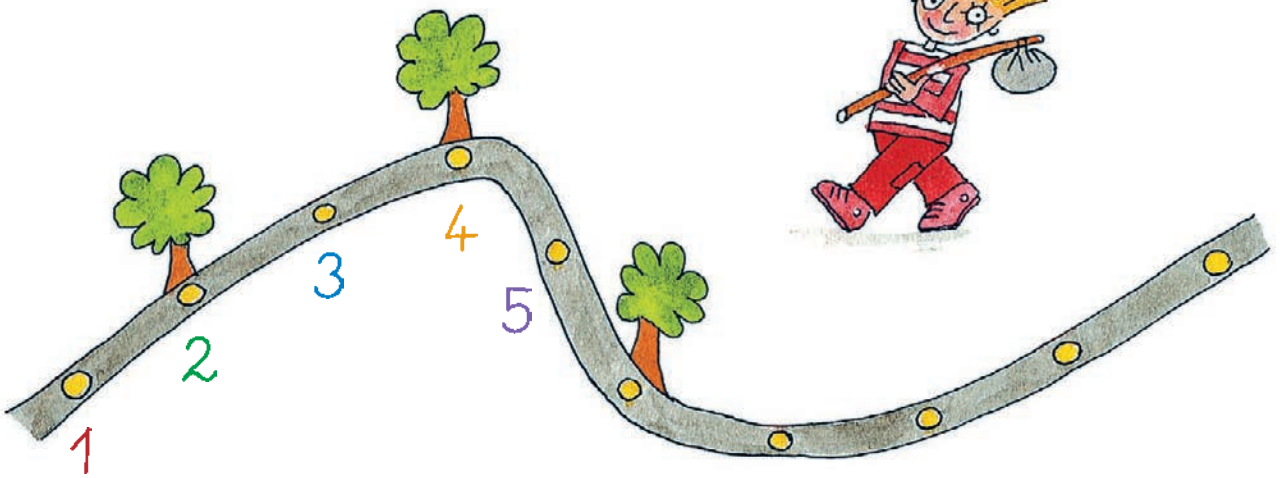

Pótold a hiányzó fákat és számokat!